ATIVIDADES DE MATEMÁTICA

Nome: Data:

Larissa trabalha em um caixa no supermercado. No final do dia ela viu que seu caixa estava com as seguintes notas e moedas. Ela deve agora calcular o valor de cada nota e moeda para poder encerrar seu expediente de trabalho.

Notas e Moedas	Valor
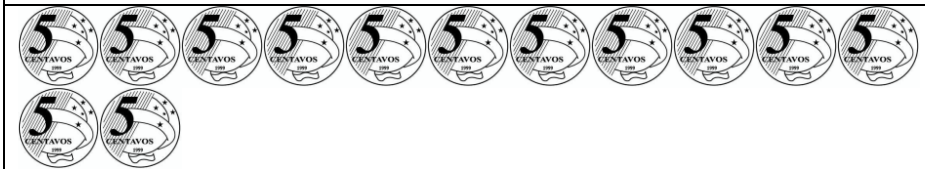	
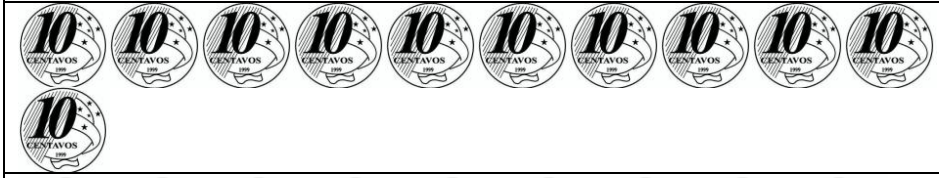	
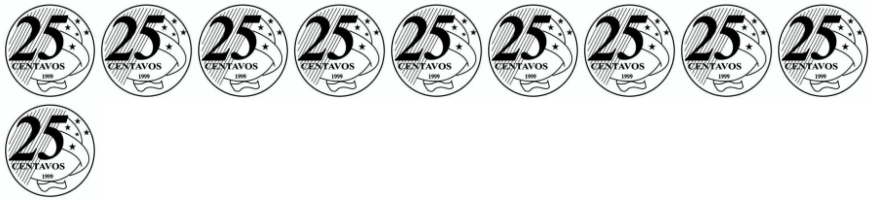	
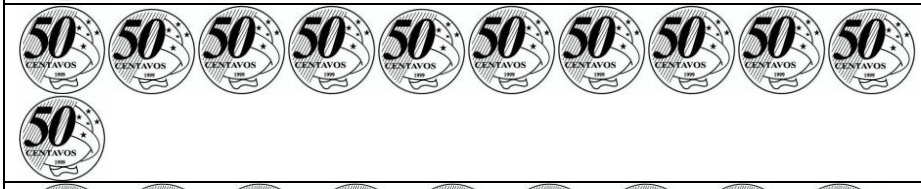	
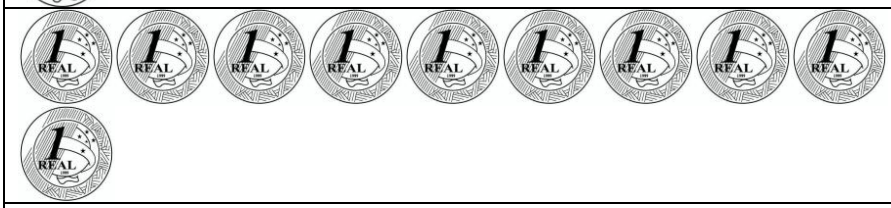	
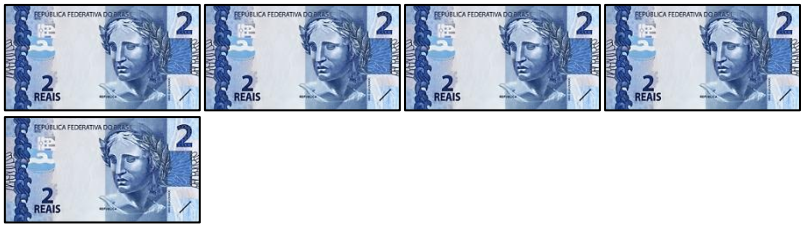	
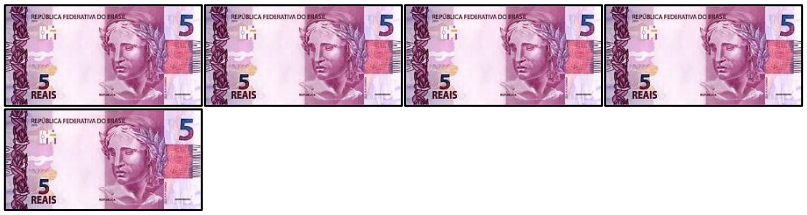	
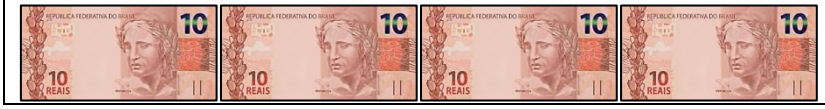	

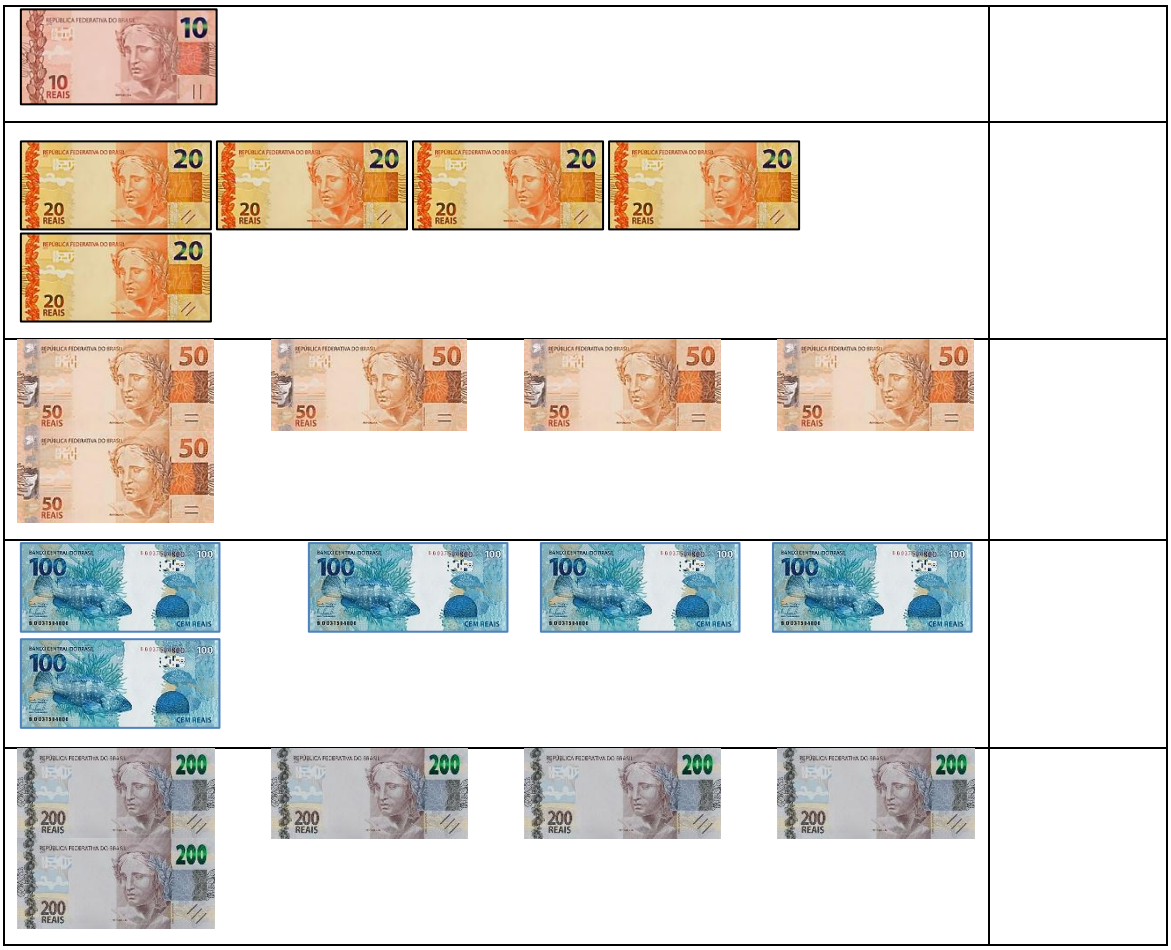

PONTODOCONHECIMENTO.COM

Valor total: _____

PONTODOCONHECIMENTO.COM